پری سیکنڈری اسکالرشپ امتحان برائے ہشتم جماعت، فروری 2024

نشست نمبر

سیٹ **A**

0222

میڈیم : اُردو

پرچہ نمبر : II

وقت : 02:00 سے 03:30

کل نمبرات : 150

مضمون : زبانِ سوّم (انگریزی) اور ذہنی آزمائش

کل صفحات : 32

سوالیہ پرچہ حل کرنے سے پہلے دی گئی ہدایات کو غور سے پڑھیے۔

(1) اس سوالیہ پرچہ کے دو حصّے ہیں۔ حِصّہ ''I'' میں زبانِ سوّم (انگریزی) کے لیے 1 سے 25 اور حِصّہ ''II'' میں ذہنی آزمائش کے لیے 26 سے 75 ایسے کل 75 سوالات ہیں۔ تمام سوالات حل کرنا لازمی ہیں۔

(2) ہر سوال کے لیے دو (2) نمبرات ہیں۔

(3) سوالیہ پرچہ حل کرنے کے لیے کل 90 منٹ کا وقت دیا جائے گا۔

(4) جواب کا اندراج کرنے کے لیے الگ سے جوابی پرچہ دیا گیا ہے۔ ہر سوال نمبر کے سامنے چار متبادلات کے لیے ترتیب وار چار دائرے دیے گئے ہیں۔ اس میں صحیح متبادل والے دائرہ کو دی گئی مثال کے مطابق رنگ بھرنا ہے۔

مثال : سوال نمبر 6 کے صحیح جواب کا متبادل نمبر 2 ہو تو اسے اس طرح درج کریں :

سوال نمبر 6 : ① ● ③ ④

(5) ذیل کے مطابق درج کیے گئے جوابات قبول نہیں کیے جائیں گے۔

✓ ② ⊙ ④

(6) سوالیہ پرچہ میں زیادہ سے زیادہ 20% سوالات کے چار متبادلات میں سے دو متبادلات صحیح ہوں گے۔ وہ دونوں متبادلات درج کرنا لازمی ہے۔ ایسے سوالات کے سامنے '**دو صحیح متبادلات پہچانیے**' اس طرح کی ہدایت دی ہوئی ہوگی۔

(7) '**دو صحیح متبادلات پہچانیے**' ایسی ہدایت کے علاوہ دیگر سوالات کے لیے ایک سے زائد دائرہ درج کرنے پر یا کانٹ چھاٹ کیے ہوئے جوابات ناقابلِ قبول ہوں گے۔

(8) ایک بار درج کیا ہوا جواب تبدیل نہیں کیا جا سکے گا۔

(9) متبادل دائروں کو بھرتے وقت صرف کالی یا نیلی بال پین کا استعمال کریں۔ پینسل سے بھرے گئے جوابات ناقابل قبول ہوں گے۔

(10) سوالیہ پرچہ میں ہر ایک صفحہ کی نچلی جانب اور آخری صفحے پر رف کام کے لیے جگہ مہیّا کی گئی ہے۔ اسی جگہ پر رف کام کیا جائے۔

(11) امتحان کے لیے وقت محدود ہے اس لیے اگر آپ کو کسی سوال کا جواب نہیں آتا ہو تو اگلا سوال حل کریں۔ آخر میں وقت بچنے پر بقیہ سوالات حل کرنے کی کوشش کریں۔

(12) اگر کسی سوال میں خامی / غلطی ہو تو اس کی پوچھ تاچھ 'سپروائزر' یا 'سینٹر انچارج' سے نہ کریں۔

(13) سوال میں کوئی خامی / غلطی / اعتراض ہو تو اسکول یا سرپرست اس کی تحریری شکایت B. E. O. یا ایجوکیشن آفیسر کو نہ بھیجتے ہوئے براہِ راست متعلقہ اسکول کے Login (لاگ ان) سے آن لائن بھیجیں۔

(14) خامی / غلطی / اعتراض سے متعلق تحریری شکایت آن لائن روانہ کرنے کی مدت پریکشا پریشد کی ویب سائٹ پر عارضی جوابات شائع کرنے کے دس دنوں تک رہے گی۔

(15) طباعت کی غلطی یا دیگر وجوہات کی وجہ سے اگر سوال میں کوئی غلطی سرزد ہوگئی ہو تو ماہرین کی کمیٹی کی آراء کے مطابق مناسب کاروائی کی جائے گی۔

(16) اردو زبان کے ساتھ انگریزی زبان میں سوالیہ پرچہ دیا گیا ہے۔ اردو زبان کے مشکوک سوالات کے لیے انگریزی زبان میں دیا ہوا سوال دیکھیں۔

Section - I

English

01. Choose the correct pair of homophones to get meaningful sentence.
He _____ me a mail and told there is a gift parcel of _____ bottles.

(1) sent, scent (2) sent, saint
(3) send, sand (4) get, gate

02. Read the following and find out the number of imperative sentences in it.

Come here
What happened?
Tell me all
I will not punish you
Write all on this paper.

(1) 2 (2) 4
(3) 3 (4) 1

03. Choose two Correct options.
Avoid too much use of mobile phones and _____.

(1) Save home (2) Save your time
(3) Save earth (4) Be safe from eye problems

Read given advertisement and choose correct option.

P. V. J's Urja School, Nanded
Wanted
Post - Science Teacher
Qualification - B.Sc., B.Ed.
Apply before 15th June 2023
Secretary

SPACE FOR ROUGH WORK

04. The advertisement is given for the post of _____.

(1) Principal (2) Clerk

(3) Teacher (4) Peon

05. Last date of application is _____.

(1) 15th April 2023 (2) 15th March 2023

(3) 15th June 2022 (4) 15th June 2023

06. Complete the sentence by using the correct form of verb to get Simple Future Tense.

You _____ good marks.

(1) will get (2) got

(3) are getting (4) is get

Q. 07 & Q. 08 Instructions :

Read the passage and choose the correct alternative.

The famous physics professor Stephen Hawking has warned that mankind is facing the most dangerous time in its history today. He said that the world today is facing huge challenges like climate change, overpopulation, epidemic diseases. "We have the technology to destroy the planet on which we live and have not yet developed the ability to escape it. Perhaps in a few hundred years from now, we will have built colonies amid the stars, but right now, we have only one planet and we need to work together to protect it."

07. We have the technology to destroy the ____, according to Hawking.

(1) Aircrafts (2) Space

(3) Planet (4) Tank

SPACE FOR ROUGH WORK

08.

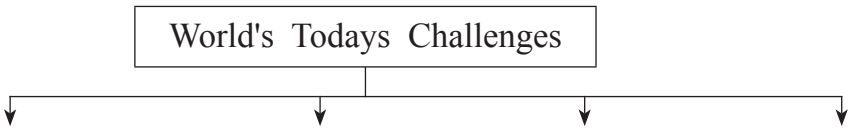

Choose incorrect alternative to complete the following diagram.

(1) Over population (2) Epidemic diseases (3) Robbery (4) Climate Change

09. Choose the correct alternative.

It is 5 to 11 o'clock, the school bell will ring after twenty minutes that means at _____ o'clock.

(1) quarter past Eleven (2) quarter to Eleven

(3) quarter past Twelve (4) 11 o'clock

10. Given below are words. Choose correct alternative which is of positive degree.

Shakuntal	good	Sanskrit

(1) Shakuntal is better than any other drama in Sanskrit.

(2) Shakuntal is the best drama in Sanskrit.

(3) No other drama in Sanskrit is as good as Shakuntal.

(4) Shakuntal is the best than any other drama in Sanskrit.

11. Choose the correct alternative to explain the underlined phrase.

Akash was so active and enthusiastic, he always did his homework <u>in a jiffy</u>.

(1) Very Soon (2) Hurriedly

(3) Neatly (4) Slowly

12. Choose the correct alternative for the underlined word.

When I met my grandmother after long time, we <u>recollect</u> my childhood moments.

(1) Present Situation (2) Future Plans

(3) Every Activity (4) Remembering the past

SPACE FOR ROUGH WORK

Q. 13 to Q. 15 Instructions :

Read the passage and answer the questions.

Sushruta was indeed a bright student of veterinary medicine. His teacher, Shalihotra, once decided to test him.

He asked Sushruta what all he would need to perform a surgery on a wonderful horse. Sushruta, very quickly listed down all the instruments and the medicines that would be needed.

"Three things are missing." Shalihotra said.

Confused, Sushruta looked at him.

"I will give you a week to find them." Shalihotra consoled.

Curious to find out what those three things were, Sushruta observed his teacher carefully for the next one week.

Before operating the horse, Shalihotra observed every part of the horse and then Sushruta found the first missing thing!

13. Choose the correct alternative.

Sushruta was a _____.

(1) veterinary doctor (2) bright student

(3) teacher (4) farmer

14. Choose the correct alternative.

What task Shalihotra gave to Sushruta _____.

(1) To perform a surgery on a wonderful horse

(2) To find out three things

(3) To find out instruments

(4) To find out different medicines

15. Choose the correct alternative.

How long a period did Shalihotra allow to find the missing things?

(1) One day (2) Two weeks

(3) A week (4) Month

SPACE FOR ROUGH WORK

16. Choose the two correct options for the underlined word from the given alternatives.

This year there is a great loss for India that <u>Popular</u> singer Lata Mangeshkar passed away.

(1) Famous (2) Not known

(3) Strong (4) Very well-known

17. Choose the correct alternative of Active voice for the following sentence.

My father was given a jeep by the government.

(1) The government give a jeep to my father.

(2) The government gave a jeep to my father.

(3) The government given a jeep to my father.

(4) The government will give a jeep to my father.

18. Choose the correct alternative from the following to complete puzzle.

N	e		d	l	e
		a			
		s			
		t		s	t

(1) O (2) N

(3) p (4) e

19. Choose correct alternative to frame a meaningful question.

People / did / where / him / meet

(1) Where did people meet him? (2) Did people meet him where?

(3) Where did him people meet? (4) People meet him where did.

20. Choose the correct alternative for indirect speech.

"We are orphans", they answered.

(1) They answered they were orphans.

(2) They answered that they were orphans.

(3) They answered that they are orphans.

(4) They answered that they are not orphans.

SPACE FOR ROUGH WORK

21. Read the riddle and choose correct alternative.

What is the full of holes, but still holds water?

(1) Glass (2) Plastic

(3) Iron (4) Sponge

22. The verb form of addition is _____.

(1) Add (2) Added

(3) Additional (4) Addition

23. Choose the correct expression.

_____ She died of hunger.

(1) Hey! (2) Bravo!

(3) Oh! (4) Alas!

Read the following news and answer the questions by choosing correct option.

More Dinosaur Fossils found In Kutch

Ahmedabad, Feb 15, 2016 :

A team of Indian and German scientists working near Bhuj in the Kutch region of Gujarat had found a big fossil of a dinosaur in a hill in Lodai village. On Saturday, they found a few more fossils. The new fossils include skull, jaw and some teeth of dinosaur. Their work of excavation or digging very very carefully still goes on.

24. Name the village where a big fossil of a dinosaur found _____.

(1) Kutch (2) Gujarat

(3) India (4) Lodai

25. Find the number of nouns in the following sentence.

Avinash, Yash, Mona and Om yesterday came to Pune.

(1) 2 (2) 5

(3) 3 (4) 4

SPACE FOR ROUGH WORK

SECTION - II

INTELLIGENCE TEST

26. In the given table, in a code language symbols are used for the numbers. Observe and find the symbols which will replace the question mark.

Numbers	0	1	2	3	4	5	6	7	8	9
Symbols	⧄	○	▽	⧅	⊙	△	□	☆	▲	●

From the given $(● + ▲ - ☆)^{▽} \div (△)^{▽} + □ - ☆ = ?$

(1) ⧅ (2) ⊙ (3) △ (4) ⧄

Q. 27 and Q. 28 Direction :

In a certain code language, figures are replacing letters.

27. AIR word is written as △□●, RAN word is written as ●△■, TRY word is written as ⊙●☆ then how is the word TAN is written in this code language?

(1) ☆⊙□ (2) □●⊙ (3) ⊙△■ (4) △⊙■

28. From the given code figures which symbols can form meaningful words. (Select 2 correct options.)

(1) △■⊙ (2) ●△☆ (3) ☆△□ (4) ○□☆

29. John was standing on a ground facing south direction. He started walking straight in the same direction and walked 29 metres. Then he turned to his right at right angle and walked straight for 17 metres. Again he turned to his right at right angle and walked 8 metres, in the end he turned to his left in right angle and walked 11 metres. At what minimum distance is he from his original place?

(1) 36 m. (2) 34 m. (3) 35 m. (4) 37 m.

SPACE FOR ROUGH WORK

SECTION - II

ذہانت ٹیسٹ

26. ذیل کے جدول میں ایک اشاراتی زبان میں ہندسوں کے لیے علامتوں کا استعمال کیا گیا ہے

ہندسے	0	1	2	3	4	5	6	7	8	9
اشاراتی علامتیں	⧄	○	▽	⧅	⊙	△	□	☆	▲	●

اس بناء پر

$(● + ▲ - ☆)^{▽} \div (△)^{▽} + □ - ☆ = ?$

(1) ⧅ (2) ⊙ (3) △ (4) ⧄

سوال نمبر 27 اور 28 کے لیے ہدایت :

ایک اشاراتی زبان میں ’ملک‘ یہ لفظ 234 ، ’بلک‘ یہ لفظ 132 اور ’سلک‘ یہ لفظ 235 اس طرح لکھا جاتا ہے۔

27. اس بناء پر ’کلیم‘ یہ لفظ کس طرح لکھا جائے گا؟

(1) 2834 (2) 3824 (3) 2384 (4) 4823

28. ذیل کے کون سے اشاراتی ہندسوں سے بامعنی لفظ تیار ہوتے ہیں۔ (کوئی دو صحیح متبادل کا انتخاب کرو)

(1) 243 (2) 511 (3) 513 (4) 423

29. اکرم ایک میدان پر مغرب کی سمت سیدھا 29 میٹر پیدل گیا۔ وہاں دائیں جانب قائمہ زاویہ بناتے ہوئے مڑ کر سیدھا 17 میٹر کا فاصلہ طے کیا۔ دوبارہ دائیں جانب قائمہ زاویہ بناتے ہوئے مڑ کر 8 میٹر کا فاصلہ طے کیا اور آخر میں بائیں جانب قائمہ زاویہ بناتے ہوئے مڑا اور 11 میٹر فاصلہ طے کیا۔ تو وہ اصل مقام سے کم سے کم کتنے فاصلے پر ہوگا؟

(1) 36 میٹر (2) 34 میٹر (3) 35 میٹر (4) 37 میٹر

رف کام کے لیے خالی جگہ

30. Sachin and Rahul participated in the running competition. Sachin said, ''My place in the line is 19th and ahead to me Rahul is at 4th place.'' Rahul said, ''I am 9th from last.'' From the given options find the correct statement. (Select 2 correct alternatives.)

(1) 24 Participants are there in the competition.

(2) Sachin is 5th from the last.

(3) Rahul's place is 16th in the line.

(4) Middle Participant's place is 12th.

31. If in the year 2022 'Balika Divas' falls on Monday, then in the same year 'Kranti Day' will be on which day?

(1) Monday (2) Tuesday (3) Sunday (4) Saturday

Q. 32

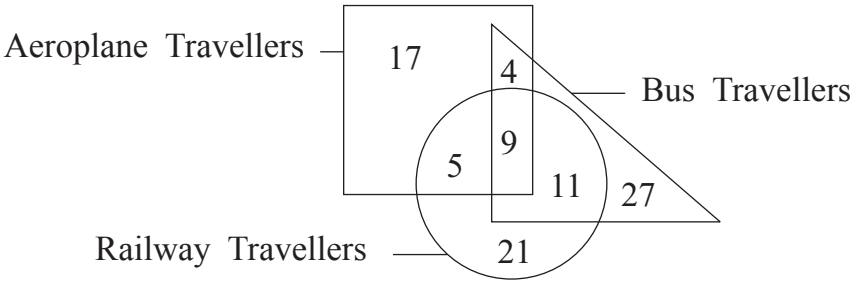

and Q. 33 Direction :

In the given venn diagram, number of travellers of a city is given. Observe the diagram and answer the questions given below.

32. How many travellers who travel by aeroplane are also travelling by bus?

(1) 13 (2) 4 (3) 18 (4) 19

33. How many travellers are travelling by railway and not by aeroplane?

(1) 21 (2) 37 (3) 32 (4) 46

SPACE FOR ROUGH WORK

30. دوڑ کے ایک مقابلے میں سلیم اور راحیل نے حصہ لیا۔ سلیم نے کہا '' قطار میں میرا نمبر 19 واں ہے اور میرے سامنے راحیل چوتھے نمبر پر ہے۔'' راحیل نے کہا '' میں آخر سے نویں نمبر پر ہوں۔'' تو ذیل کے صحیح بیان کون سے ہیں؟
(دو صحیح متبادل کا انتخاب کیجیے)

(1) اس مقابلے میں 24 کھلاڑی ہیں۔
(2) آخر سے پانچواں کھلاڑی سلیم ہے۔
(3) راحیل کا قطار میں سولہواں مقام ہے۔
(4) درمیانی کھلاڑی کا نمبر شمار بارہواں ہے۔

31. سن 2022 میں بالیکا دن (ساوتری بائی پھُلے جینتی) پیر کو منایا گیا تو اسی سال کرانتی دن / یومِ انقلاب کس دن منایا گیا ہوگا؟

(1) پیر (2) منگل (3) اتوار (4) سنیچر

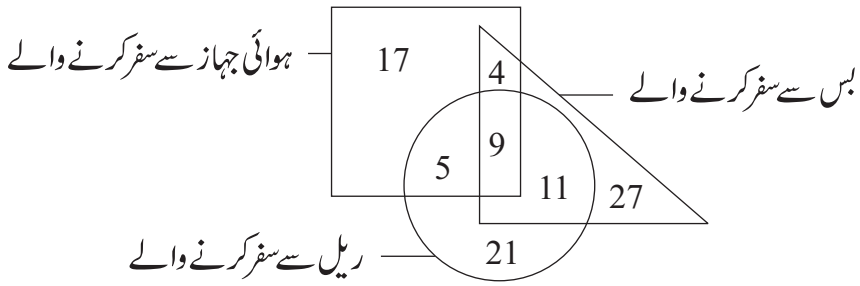

سوال نمبر 32 اور 33 کے لیے ہدایت :

ذیل کے وین خاکہ میں ایک شہر کے مسافروں کی تعداد دی گئی ہے۔ اس کا مشاہدہ کر کے ذیل کے سوالات کے جواب متبادل سے منتخب کیجیے۔

32. ہوائی جہاز سے سفر کرنے والے کتنے مسافر بس سے سفر کرتے ہیں؟

(1) 13 (2) 4 (3) 18 (4) 19

33. ریل سے سفر کرتے ہیں لیکن ہوائی جہاز سے سفر نہیں کرتے، ایسے کتنے مسافر ہیں؟

(1) 21 (2) 37 (3) 32 (4) 46

رف کام کے لیے خالی جگہ

A B C D E	F G H I J	K L M N O	P Q R S T	U V W X Y

34. If 9 × 17 = 49, 13 × 31 = 100, 12 × 18 = 81 then find 14 × 4 = ?

(1) 81 (2) 64 (3) 121 (4) 100

Q. 35 to Q. 39 Direction :

There exists a certain relationship between 1st and 2nd term.

The same relationship exists between the 3rd and 4th term. Considering this select the alternative to replace the question mark.

35. Malgudi Days : R. K. Narayan : : Broken Wings : ?

(1) APJ Abdul Kalam (2) Arundhati Roy

(3) Sarojini Naidu (4) Vikram Seth

36. National Voters Day : 25th January : : Constitution Day : ?

(1) 26th November (2) 25th December

(3) 30th January (4) 26th January

37. **Question Figures:**

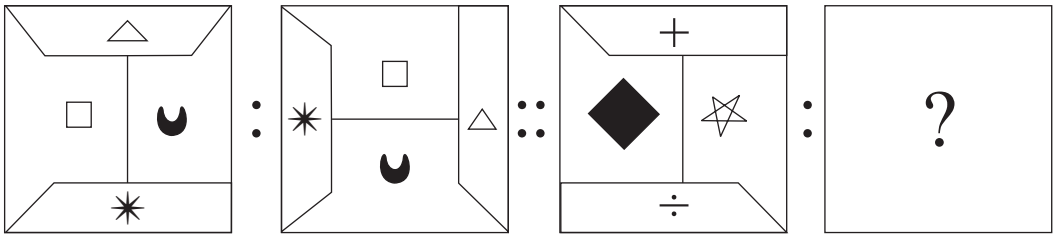

Answer Figures:

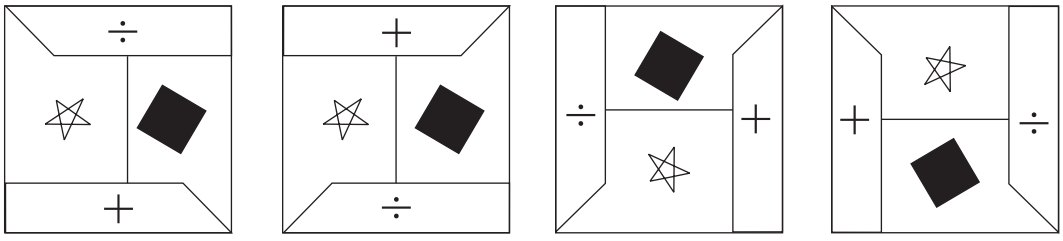

(1) (2) (3) (4)

SPACE FOR ROUGH WORK

A B C D E	F G H I J	K L M N O	P Q R S T	U V W X Y

34. اگر $9 \times 17 = 49$ ، $13 \times 31 = 100$ ، $12 \times 18 = 81$ ہوتو $14 \times 4 = ?$

(1) 81 (2) 64 (3) 121 (4) 100

سوال نمبر 35 تا 39 کے لیے ہدایت :

پہلے رکن کا جس طرح دوسرے رکن سے تعلق ہے اسی طرح کا تعلق تیسرے رکن سے چوتھے رکن کا ہے۔اس بات کو دھیان میں رکھ کر سوالیہ نشان کے مقام پر آنے والے صحیح متبادل کا انتخاب کیجئے۔

35. علامہ اقبال : بانگِ درا :: حالی : ؟

(1) غالب (2) ضربِ کلیم

(3) یادگارِ غالب (4) شاہ نامہ اسلام

36. یومِ اساتذہ : 5 ستمبر :: یومِ مطالعہ : ؟

(1) 15 اکتوبر (2) 11 نومبر

(3) 14 نومبر (4) 2 اکتوبر

37.

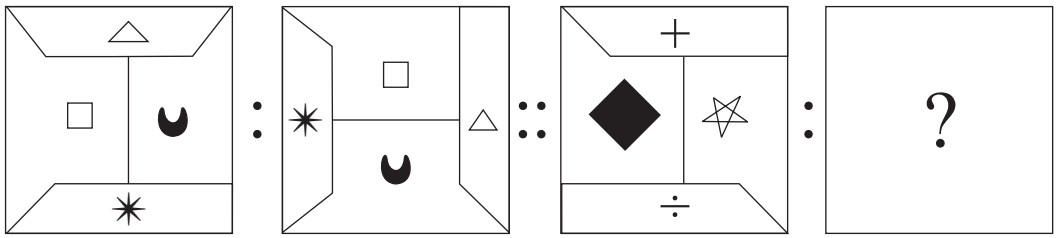

سوالیہ شکلیں :

جوابی اشکال :

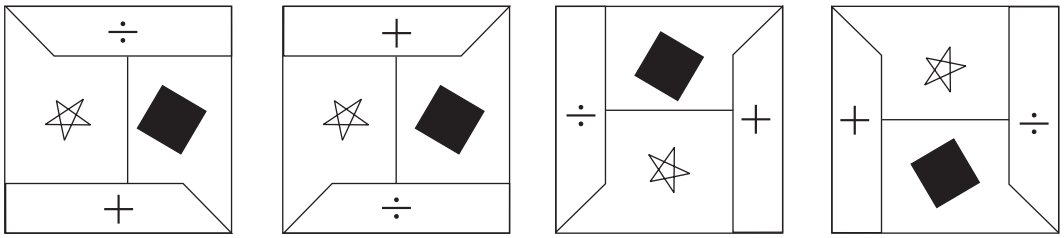

(1) (2) (3) (4)

رف کام کے لیے خالی جگہ

A B C D E	F G H I J	K L M N O	P Q R S T	U V W X Y

38. 963 : 144 :: 842 : ?

(Select 2 correct alternatives.)

(1) 64 (2) 78

(3) 112 (4) 50

39. LOH : PMT :: ITJ : ?

(1) RSH (2) SHR

(3) SIR (4) SHT

40.

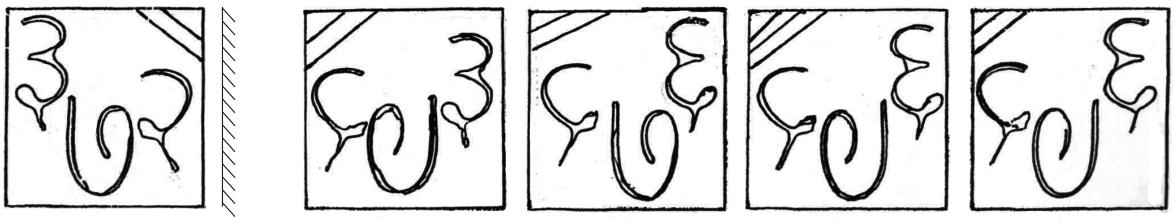

Find the mirror image of the question figure from the given options.

Question Figure: **Answer Figures:**

(1) (2) (3) (4)

Q. 41 and Q. 42 Direction :

Find the water image of the question figure from the given options.

41.

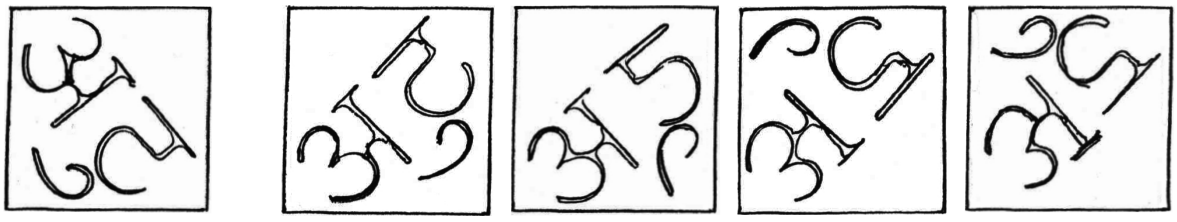

Question Figure: **Answer Figures:**

(1) (2) (3) (4)

SPACE FOR ROUGH WORK

A B C D E	F G H I J	K L M N O	P Q R S T	U V W X Y

38. 842 : ? :: 144 : 963 (دو صحیح متبادل کا انتخاب کیجیے)

(1) 64 (2) 78

(3) 112 (4) 50

39. ITJ : ? :: PMT : LOH

(1) RSH (2) SHR

(3) SIR (4) SHT

40.

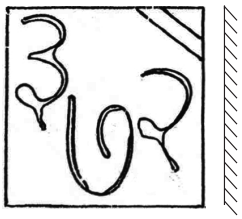

ذیل کی سوالیہ شکل کا آئینہ میں عکس کس طرح ہوگا۔ صحیح متبادل منتخب کیجیے۔

سوالیہ شکل :

جوابی شکلیں :

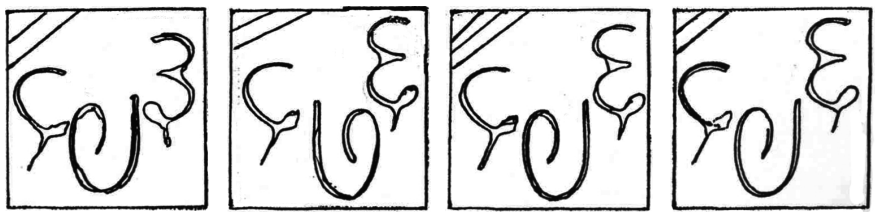

(1) (2) (3) (4)

سوال نمبر 41 اور 42 کے لیے ہدایت :

درج ذیل سوالیہ شکل کا پانی میں عکس کس طرح نظر آئے گا۔ صحیح متبادل منتخب کیجیے۔

41.

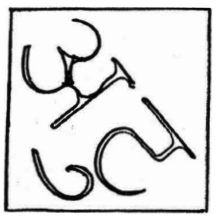

سوالیہ شکل :

جوابی شکلیں :

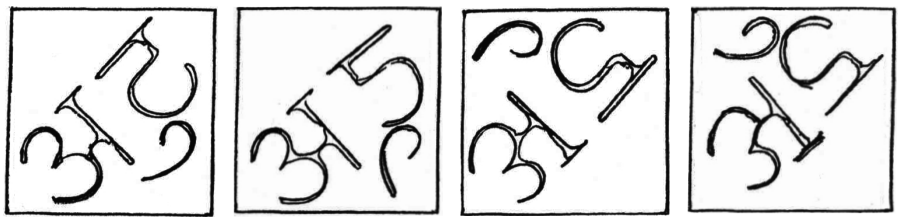

(1) (2) (3) (4)

رف کام کے لیے خالی جگہ

42.

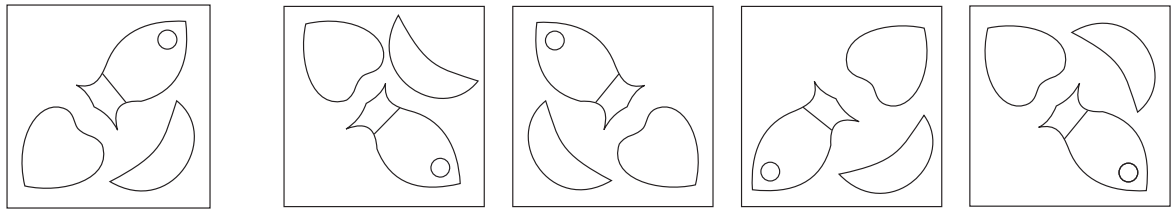

Question Figure: **Answer Figures:**

(1) (2) (3) (4)

Q. 43 to Q. 45 Direction :

Observe the following pyramid. Study the arrangement of numbers and find the correct alternative to replace the question mark.

13
41 52
11 26 29
48 50 14 18
31 24 49 33 15
21 58 34 28 36 16
17 20 24 30 35 32 19
25 10 37 43 23 39 56 60

43. 50485827 : 14183633 : : 26112750 : ?

(1) 29264914 (2) 26293349 (3) 26293314 (4) 26294933

44. 31175834 : 15193628 : : 21252024 : ? (Select 2 correct alternatives.)

(1) 36563530 (2) 16603235 (3) 16603236 (4) 36563528

45. 41503448 : 52142818 : : ? : 29333515

(1) 11272431 (2) 11272449 (3) 11272458 (4) 11272434

SPACE FOR ROUGH WORK

A B C D E	F G H I J	K L M N O	P Q R S T	U V W X Y

42.

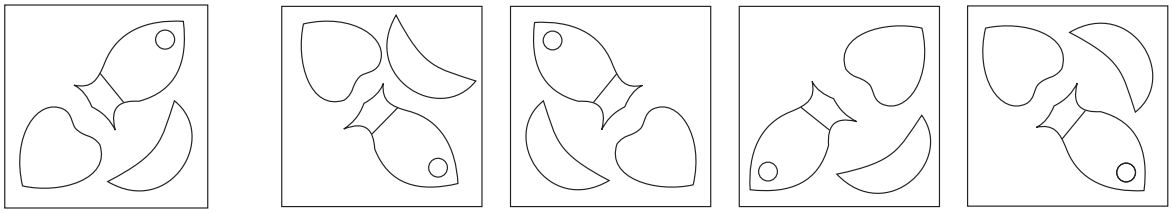

جوابی شکلیں : سوالیہ شکل :

(1) (2) (3) (4)

سوال نمبر 43 تا 45 کے لیے ہدایت :

ذیل کے اہرام کا مشاہدہ کیجئے اور اعداد کے مقام کی ترتیب کو مدِ نظر رکھ کر سوالیہ نشان کے مقام پر آنے والے صحیح متبادل کا انتخاب کیجئے۔

13
41 52
11 26 29
48 50 14 18
31 24 49 33 15
21 58 34 28 36 16
17 20 24 30 35 32 19
25 10 37 43 23 39 56 60

43. 50485827 : 14183633 : : 26112750 : ?

(1) 29264914 (2) 26293349 (3) 26293314 (4) 26294933

44. 31175834 : 15193628 : : 21252024 : ? (دو صحیح متبادل کا انتخاب کیجئے)

(1) 36563530 (2) 16603235 (3) 16603236 (4) 36563528

45. 41503448 : 52142818 : : ? : 29333515

(1) 11272431 (2) 11272449 (3) 11272458 (4) 11272434

رف کام کے لیے خالی جگہ

46. The ratio of the ages of Sameer, Raghav and Aamir today is 7 : 5 : 3. Sameer is older than Aamir by 12 years, then what is the present age of Raghav?

(1) 12 yrs. (2) 21 yrs. (3) 9 yrs. (4) 15 yrs.

47.

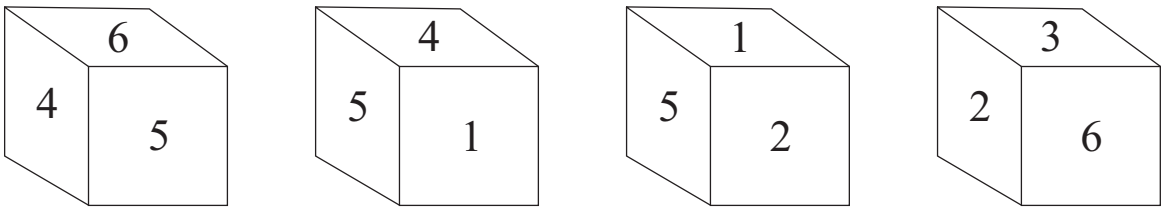

Below given four cubes are showing the different faces of the same cube. There are numbers from 1 to 6 written on its surfaces. Find the incorrect pair of numbers on the adjacent faces.

(1) 2 and 4 (2) 6 and 1 (3) 2 and 5 (4) 5 and 3

48. Two statements and two inferences are given below. Read them and select the correct alternative. (Select 2 correct alternatives.)

Statements: 1) All pens are copies. 2) Few books are pens.

Inferences: A) Few books are copies. B) Few copies are not books.

(1) A is incorrect (2) B is correct

(3) A is correct (4) B is incorrect

49.

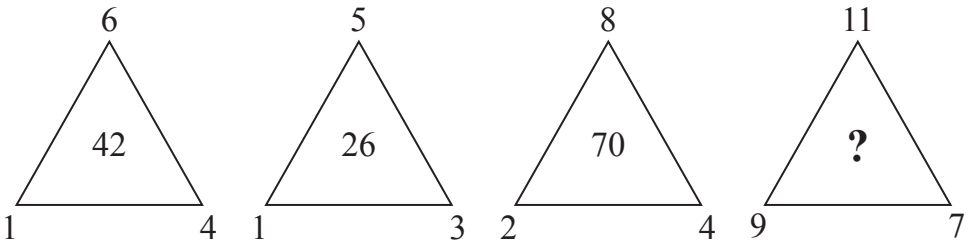

Choose the correct option to replace the question mark.

(1) 225 (2) 251 (3) 275 (4) 224

SPACE FOR ROUGH WORK

46. سمیر، راجو اور عامر کی موجودہ عمر کا تناسب بالترتیب 3 : 5 : 7 ہے۔ سمیر، عامر سے 12 سال بڑا ہے تو راجو کی موجودہ عمر کیا ہوگی؟

(1) 12 سال (2) 21 سال (3) 9 سال (4) 15 سال

47.

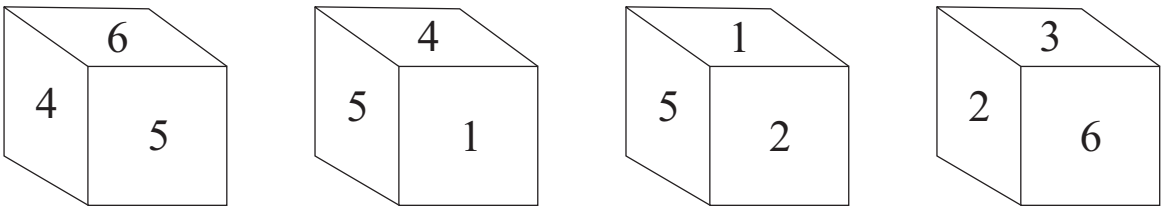

ذیل کے چاروں مکعب ایک ہی مکعب کے مختلف رُخ ہیں۔ اس پر 1 تا 6 ہندسے لکھے ہوئے ہیں تو مقابل کی سطحوں پر ہندسوں کی غلط جوڑی کون سی ہے؟

(1) 2 اور 4 (2) 1 اور 6 (3) 5 اور 2 (4) 3 اور 5

48. ذیل میں دو بیانات اور دو اِمکانات دیے گئے ہیں۔ اس بناء پر صحیح متبادل کا انتخاب کیجیے۔ (دو صحیح متبادل کا انتخاب کیجیے۔)

بیان : (1) تمام پین بیاضیں ہیں۔ (2) بعض کتابیں پین ہیں۔

اِمکان : (الف) بعض کتابیں بیاضیں ہیں۔ (ب) بعض بیاضیں کتابیں نہیں ہیں۔

(1) الف غلط ہے۔ (2) ب صحیح ہے۔ (3) الف صحیح ہے۔ (4) ب غلط ہے۔

سوال نمبر 49 اور 50 کے لیے ہدایت :

ذیل کی اشکال میں اعداد کی ترتیب کے ضابطے کو پہچان کر سوالیہ نشان کے مقام پر آنے والے صحیح متبادل کا انتخاب کیجیے۔

49.

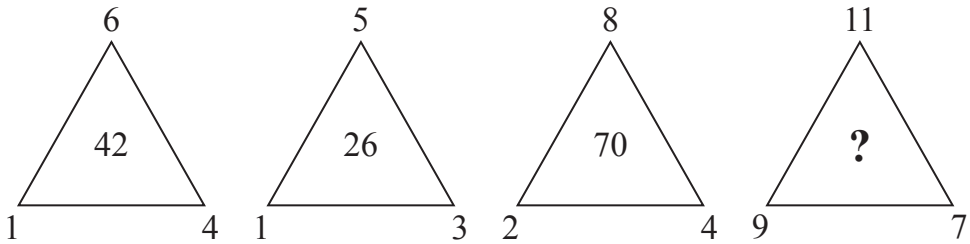

(1) 225 (2) 251 (3) 275 (4) 224

رف کام کے لیے خالی جگہ

50. Find the number to replace the question mark after identifying the rule in number arrangement. (Select 2 correct alternatives.)

$\sqrt[3]{27}$	$\sqrt[3]{8}$	5
$\sqrt[3]{125}$	$\sqrt[3]{64}$	9
$\sqrt[3]{1331}$	$\sqrt[3]{512}$	**?**

(1) 56

(2) 19

(3) 18

(4) 57

51.

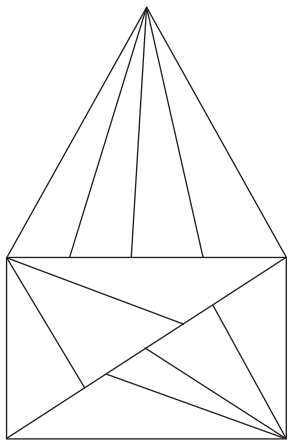

How many triangles are there in the given figure?

(1) 26

(2) 25

(3) 16

(4) 20

Q. 52 to Q. 56 Direction :

In the given series find the correct term to replace the question mark.

52. 43, 31, 28, 12, 10, ?

(1) 10 (2) 9

(3) 8 (4) 7

SPACE FOR ROUGH WORK

50. (دو صحیح متبادل کا انتخاب کیجیے۔)

$\sqrt[3]{27}$	$\sqrt[3]{8}$	5
$\sqrt[3]{125}$	$\sqrt[3]{64}$	9
$\sqrt[3]{1331}$	$\sqrt[3]{512}$	**?**

(1) 56

(2) 19

(3) 18

(4) 57

51.

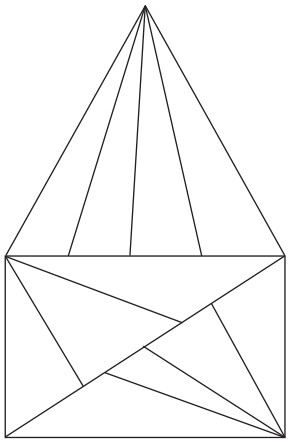

ذیل کی شکل میں کل کتنے مثلث ہیں؟

(1) 26

(2) 25

(3) 16

(4) 20

سوال نمبر 52 تا 56 کے لیے ہدایت :

ذیل کے عددی سلسلے میں سوالیہ نشان کے مقام پر آنے والے رکن کا صحیح متبادل پہچانیے۔

52. 43, 31, 28, 12, 10, ?

(1) 10

(2) 9

(3) 8

(4) 7

رف کام کے لیے خالی جگہ

53. **Question Figures :**

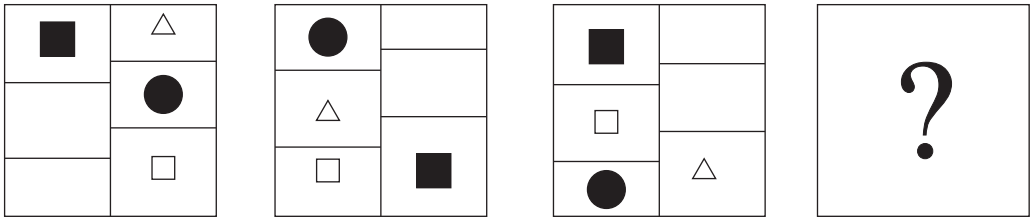

Answer Figures :

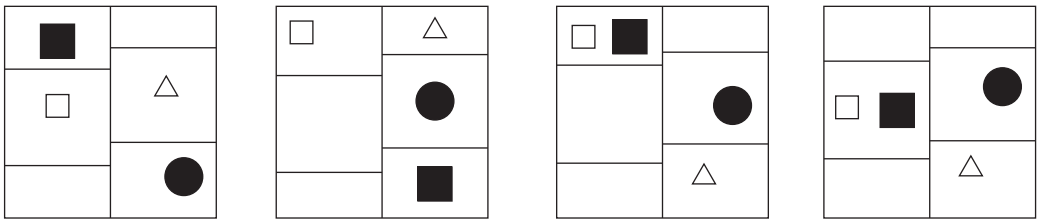

(1) (2) (3) (4)

54. △▲↔□○ , □▲○↔△ , ↔▲△○□ , ?

(1) ○□△↔▲ (2) □○▲△↔

(3) □○▲↔△ (4) ○▲□△↔

55. 1, 7, 34, 137, 410, 821, ?

(1) 1641 (2) 820 (3) 1230 (4) 1440

56. XBW, RGQ, LLK, ?

(1) FQD (2) ESF (3) FQE (4) GQE

57. From the given options pick the wrong term out.

125, 115, 103, 89, 74, 59, 40

(1) 103 (2) 59 (3) 40 (4) 74

SPACE FOR ROUGH WORK

53.

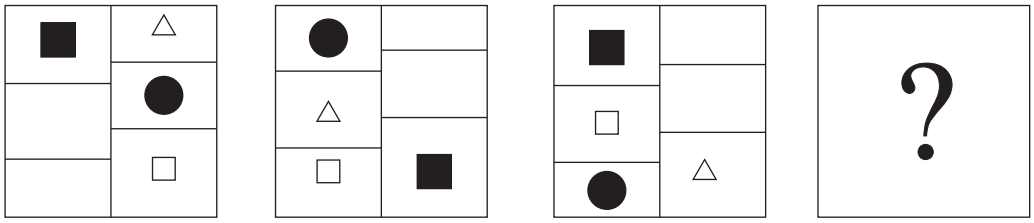

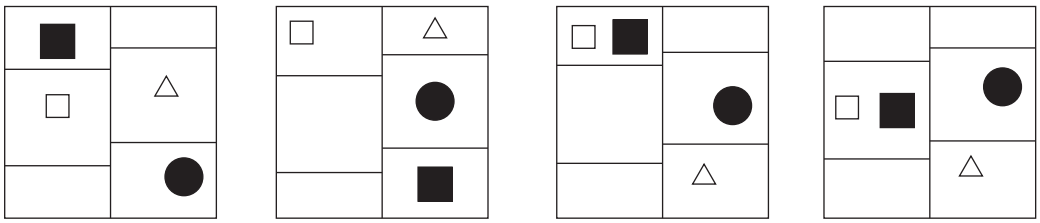

سوالیہ شکلیں :

جوابی اشکال :

(1) (2) (3) (4)

54. △▲↔□○ , □▲○↔△ , ↔▲△○□ , ?

(1) ○□△↔▲ (2) □○▲△↔

(3) □○▲↔△ (4) ○▲□△↔

55. 1, 7, 34, 137, 410, 821, ?

(1) 1641 (2) 820 (3) 1230 (4) 1440

56. XBW , RGQ , LLK , ?

(1) FQD (2) ESF (3) FQE (4) GQE

57. درج ذیل عددی سلسلے میں غلط رکن پہچانئے۔

125, 115, 103, 89, 74, 59, 40

(1) 103 (2) 59 (3) 40 (4) 74

رف کام کے لیے خالی جگہ

A B C D E	F G H I J	K L M N O	P Q R S T	U V W X Y

58. 1, 8, 5, 9, 4, 5, 8, 5, 9, 1, 5, 1, 5, 8, 9, 5, 4

In the given number series, how many times preceding 5 square numbers and succeeding 5 cube numbers have occured?

(1) 4 times (2) 2 times (3) 5 times (4) 3 times

59.

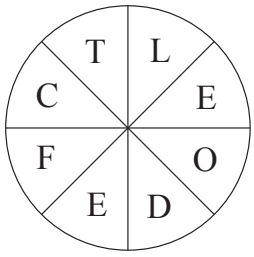

Form a meaningful idiom from the letters given in the figure and find its meaning from the given options.

(1) Very rarely (2) Becoming nervous

(3) Feeling ill (4) An easy task

60. If the given alphabet series is written by reversing the order of letters, eighth letter to the left of the middle letter will be at what place from left side?

(1) 21st (2) 20th (3) 5th (4) 6th

61. In the word 'INCOMPREHENSIBILITIES', how many times the letter 'I' has occured?

(1) 5 (2) 6 (3) 4 (4) 7

62. From the given alphabet series, from each group only 1st, 3rd and 5th letters are written and a new series is formed, then in that series which pair of letters will occur at the same distance from the letter P.

(1) JW (2) MW (3) FY (4) HW

SPACE FOR ROUGH WORK

A B C D E	F G H I J	K L M N O	P Q R S T	U V W X Y

58. 1, 8, 5, 9, 4, 5, 8, 5, 9, 1, 5, 1, 5, 8, 9, 5, 4

اس عددی سلسلے میں 5 سے قبل متصل مربع عدد اور 5 کے بعد متصل مکعب عدد آیا ہے۔ ایسا کتنی مرتبہ ہوا ہے؟

(1) 4 مرتبہ (2) 2 مرتبہ (3) 5 مرتبہ (4) 3 مرتبہ

59.

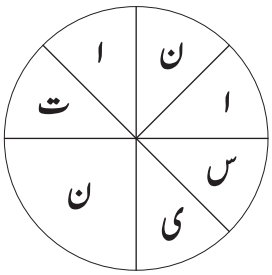

ان حروف سے ایک بامعنی لفظ بنائیے اور اس لفظ کا معنی متبادل سے منتخب کیجئے۔

(1) غصہ (2) رحم دلی اور ہمدردی

(3) جلد بازی (4) لڑائی جھگڑا

60. دیے ہوئے انگریزی حروف تہجّی کے سلسلے کو معکوس ترتیب میں لکھیں تو وسطی حرف کے بائیں جانب کا آٹھواں حرف بائیں جانب سے کس نمبر شمار پر ہوگا؟

(1) 21 ویں (2) 20 ویں (3) 5 ویں (4) چھٹے

61. ''بچوں نے اپنی اپنی پسند کے پیلے پیلے پانچ پپیتے پسند کر لیے۔''

درج بالا جملے میں حرف 'پ' کسی بھی لفظ کے آغاز میں زیادہ سے زیادہ کتنی مرتبہ آیا ہے؟

(1) 6 (2) 5 (3) 8 (4) 7

62. دیے ہوئے انگریزی حروف تہجّی کے سلسلے کے ہر گروہ کا صرف پہلا، تیسرا، پانچواں حرف اسی ترتیب میں لکھ کر نیا حرفی سلسلہ تیار کرنے پر اس حرفی سلسلے کے P کے دونوں جانب مساوی فاصلے پر کون سے حرفوں کی جوڑی آئے گی؟

(1) J W (2) M W (3) F Y (4) H W

رف کام کے لیے خالی جگہ

A B C D E	F G H I J	K L M N O	P Q R S T	U V W X Y

Q. 63 to Q. 65 Direction :

In the following rhythmic series which set will replace the question mark. Observe the pattern and choose the correct alternatives.

63. ? L Y ? L L L ? Z L ? L Y Z ? L L

(1) L L Z Y L (2) L L Y Z L (3) L Z L Y L (4) L Z Y L L

64. 6 7 8 ? 8 5 8 ? 4 5 ? 3 4 ? 2 3 2 1

(1) 7 5 4 3 (2) 3 4 5 7 (3) 7 4 5 3 (4) 4 5 7 3

65. ○ △ ✳ □ + ✳ □ ? △ ○ + △ ○ ? ✳ ○ □ ? △ +

(1) + □ ✳ (2) □ + ✳ (3) □ + ○ (4) ✳ □ ○

Q. 66 to Q. 70 Direction :

From the given options pick the odd term out.

66. (1) Agartala (2) Aizwal (3) Imphal (4) Sikkim

67.

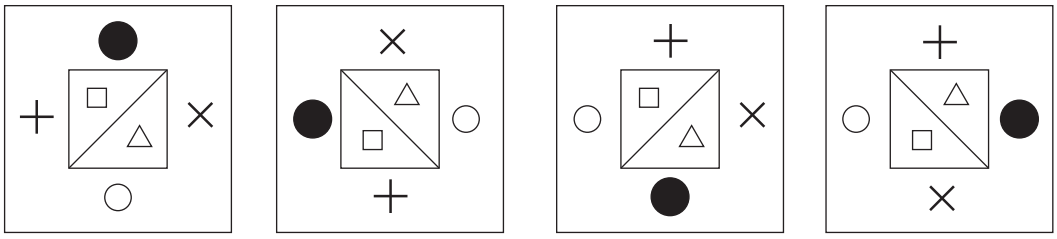

(1) (2) (3) (4)

SPACE FOR ROUGH WORK

سوال نمبر 63 تا 65 کے لیے ہدایت :

دیے ہوئے ارکان کی مخصوص ترتیب کو مدّنظر رکھ کر سوالیہ نشان کے مقام پر آنے والے گروہ کو متبادل سے تلاش کیجیے۔

63. ٹ ٹ ٹ ٹ ؟ د د د د جھ ج ج ؟ ج چھ ؟ چ چ چ

(1) ٹ ج چھ (2) ٹ ج چ (3) ٹ ج چھ (4) د ھ ج چ

64. 678 ? 858 ? 45 ? 34 ? 2321

(1) 7543 (2) 3457 (3) 7453 (4) 4573

65. ○ △ ✳ □ + ✳ □ ? △ ○ + △ ○ ? ✳ ○ □ ? △ +

(1) + □ ✳ (2) □ + ✳ (3) □ + ○ (4) ✳ □ ○

سوال نمبر 66 تا 70 کے لیے ہدایت :

گروہ میں شامل نہ ہونے والے رکن کو متبادل سے منتخب کیجیے۔

66. (1) اگرتلہ (2) ایزول (3) اِمپھال (4) سِکّم

67.

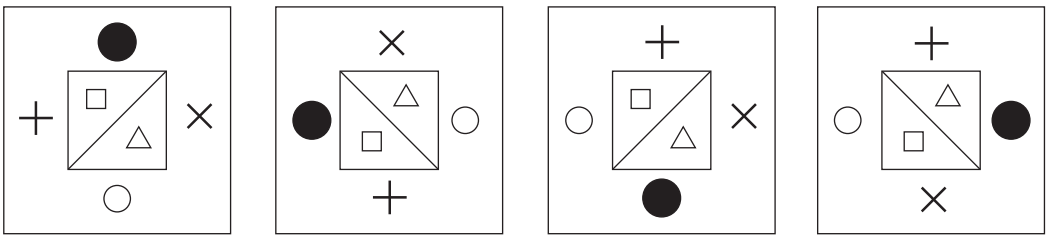

(1) (2) (3) (4)

رف کام کے لیے خالی جگہ

A B C D E	F G H I J	K L M N O	P Q R S T	U V W X Y

68. (1) 100 (2) 252 (3) 392 (4) 576

69. (1) $\frac{5}{15}$ (2) $\frac{6}{21}$ (3) $\frac{7}{28}$ (4) $\frac{8}{30}$

70. (1) CWF (2) DVI (3) FTL (4) GSN

71.

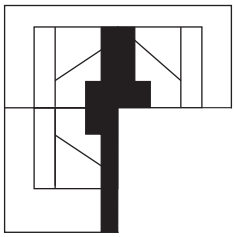

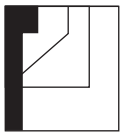

Find the correct option to complete the question figure.

Question Figure: **Answer Figures:**

(1)

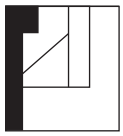
(2)

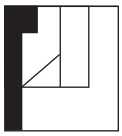
(3)

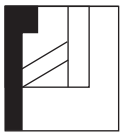
(4)

Q. 72 and Q. 73 Direction :

Find exactly the same figure that matches with the question figure from the options.

72.

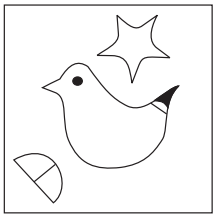

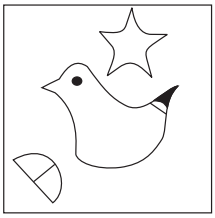

Question Figure: **Answer Figures:**

(1)

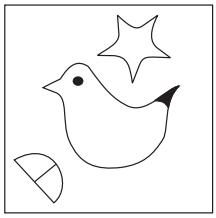
(2)

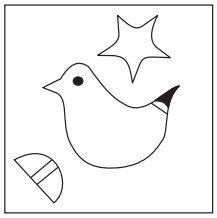
(3)

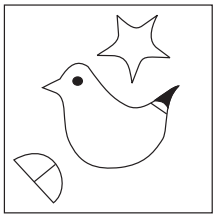
(4)

SPACE FOR ROUGH WORK

A B C D E	F G H I J	K L M N O	P Q R S T	U V W X Y

68. 100 (1) 252 (2) 392 (3) 576 (4)

69. $\frac{5}{15}$ (1) $\frac{6}{21}$ (2) $\frac{7}{28}$ (3) $\frac{8}{30}$ (4)

70. CWF (1) DVI (2) FTL (3) GSN (4)

71.

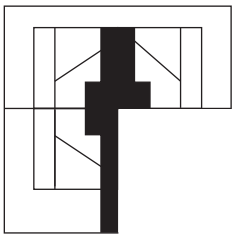

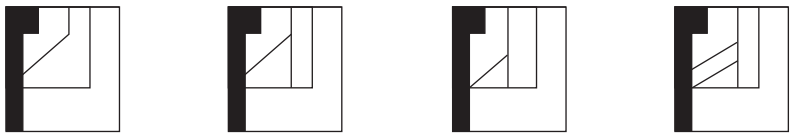

ذیل کی سوالیہ شکل کو مکمل کرنے کے لیے مناسب متبادل کا انتخاب کیجیے۔

سوالیہ شکل :

جوابی شکلیں :

(1) (2) (3) (4)

سوال نمبر 72 اور 73 کے لیے ہدایت :

درج ذیل سوالیہ شکل کی ہو بہو شکل متبادل سے منتخب کیجیے۔

72.

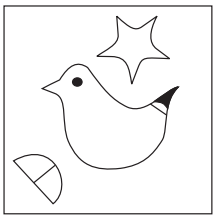

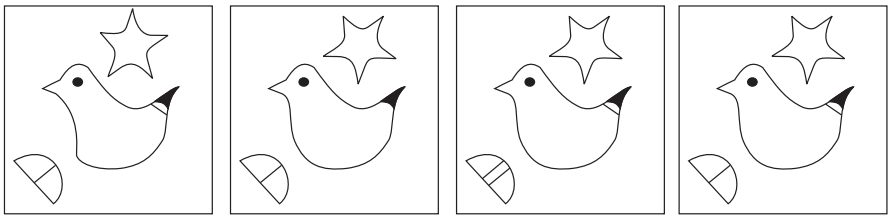

سوالیہ شکل :

جوابی شکلیں :

(1) (2) (3) (4)

رف کام کے لیے خالی جگہ

A B C D E	F G H I J	K L M N O	P Q R S T	U V W X Y

73.

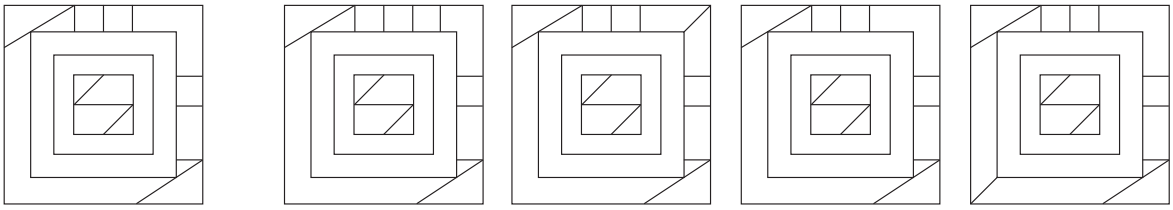

Question Figure: **Answer Figures:**

(1) (2) (3) (4)

74.

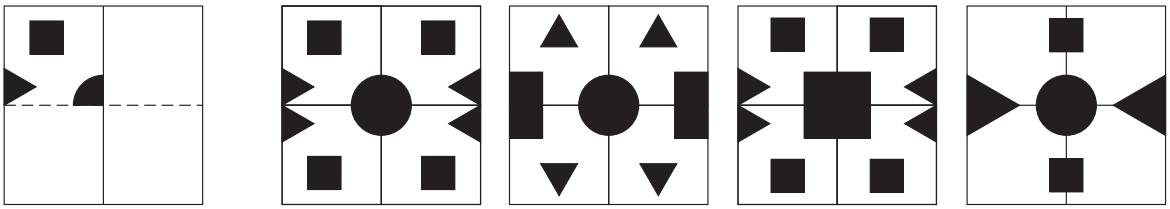

In the given question figure, a paper after folding is cut as shaded part shown. How will it look from the given answer figures after unfolding?

Question Figure: **Answer Figures:**

(1) (2) (3) (4)

75.

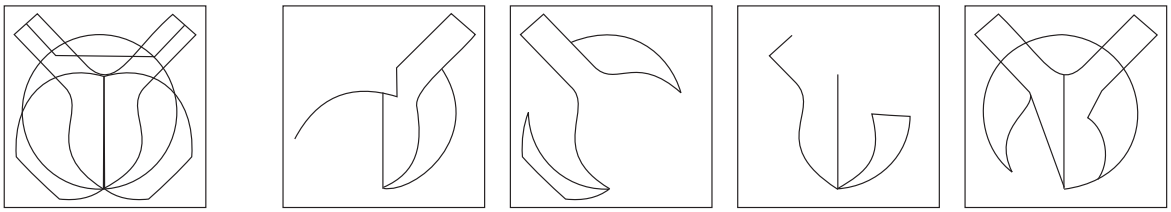

From the alternatives, find the figure which is hidden in the question figure.

Question Figure: **Answer Figures:**

(1) (2) (3) (4)

SPACE FOR ROUGH WORK

A B C D E	F G H I J	K L M N O	P Q R S T	U V W X Y

73.

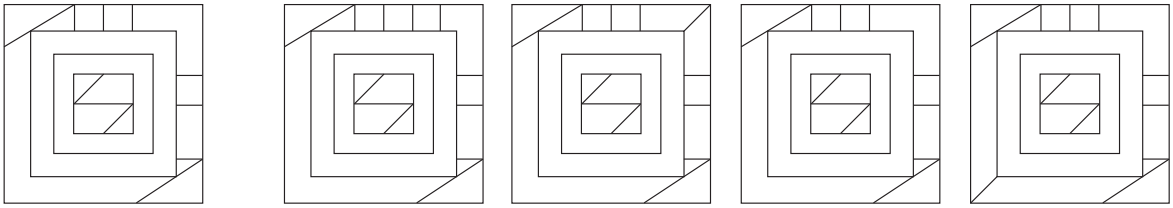

جوابی شکلیں :

سوالیہ شکل :

(1) (2) (3) (4)

74.

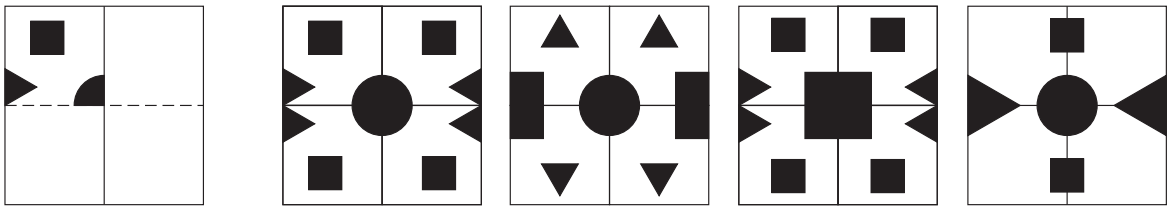

ذیل کی سوالیہ شکل کے کاغذ کو تہہ کر کے سایہ زدہ حصہ کو کاٹ کر کھولنے پر اس کی جسامت کس متبادل شکل کی مانند ہوگی؟

جوابی شکلیں :

سوالیہ شکل :

(1) (2) (3) (4)

75.

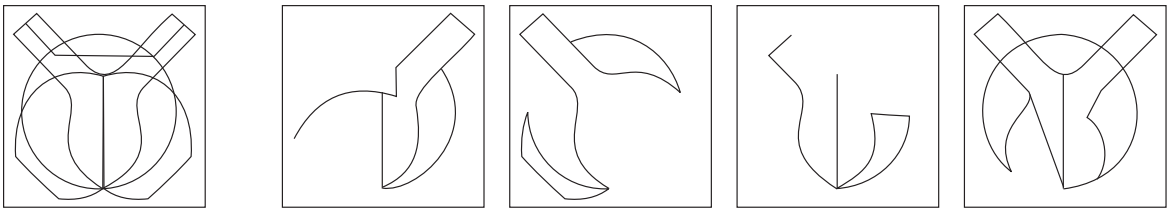

سوالیہ شکل میں چھپی ہوئی شکل متبادل سے تلاش کیجئے۔

جوابی شکلیں :

سوالیہ شکل :

(1) (2) (3) (4)

رف کام کے لیے خالی جگہ

رف کام کے لیے خالی جگہ